入学年度	学部	学 科	組	番 号	検	フリガナ
						氏 名

1 放物線 $y = 2x^2 - 8x + 9$ は，$y = x^2$ のグラフを x 軸を中心として y 軸の方向に ☐ 倍したものを，x 軸の方向に ☐ だけ平行移動し，y 軸の方向に ☐ だけ平行移動したものである．

2 $y = f(x)$ のグラフが次のようなグラフであるとき，次の関数のグラフを描け．

a)

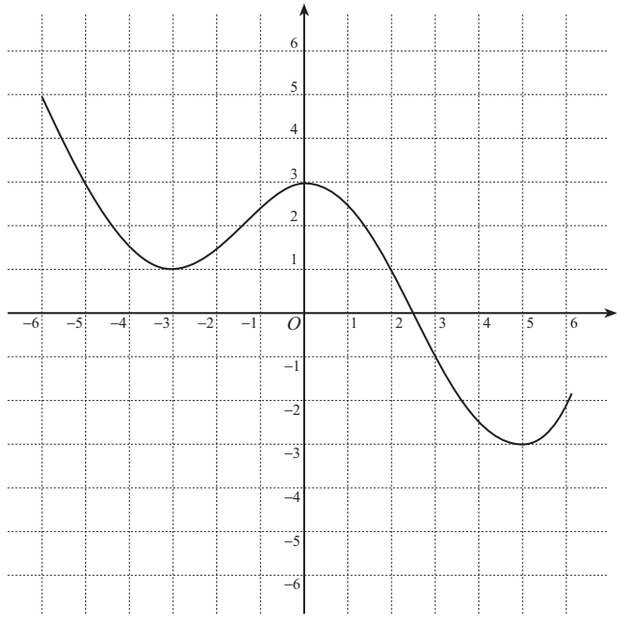

$y = f(x+1) - 2$

この関数のグラフは，
$y = f(x)$ のグラフを
x 軸の方向に ☐
y 軸の方向に ☐
だけ平行移動したものである．

b)

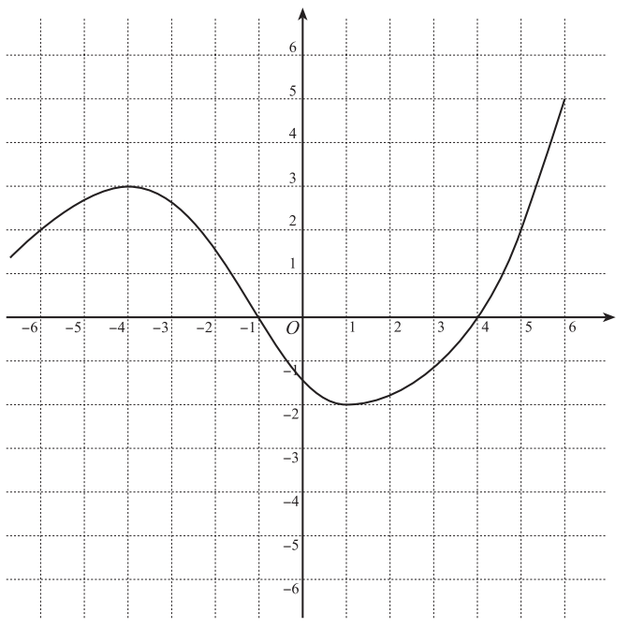

$y = 2f(x-1)$

この関数のグラフは，
$y = f(x)$ のグラフを
x 軸の方向に ☐
だけ平行移動し，
y 軸の方向に ☐ 倍
したものである．

3 次の関数のグラフの概形を描け．

a)

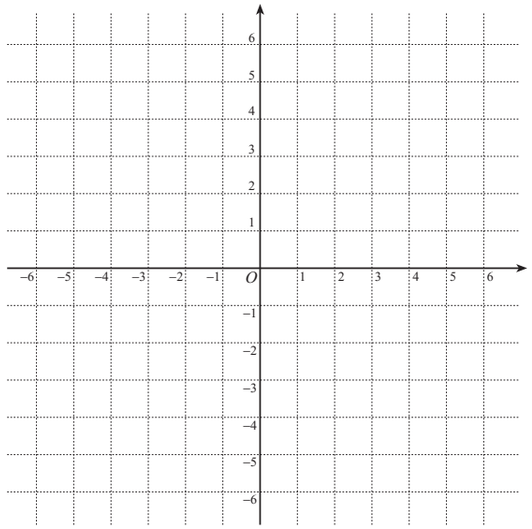

$y = \dfrac{4}{x}$，$y = \dfrac{3}{2x}$

b)

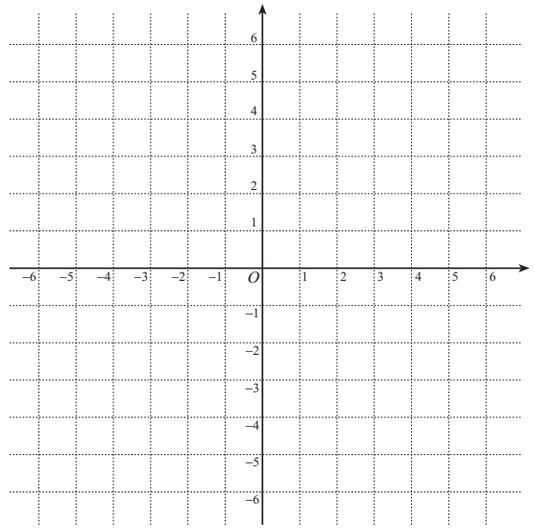

$y = \dfrac{-2}{x}$，$y = \dfrac{-1}{2x}$.

c)

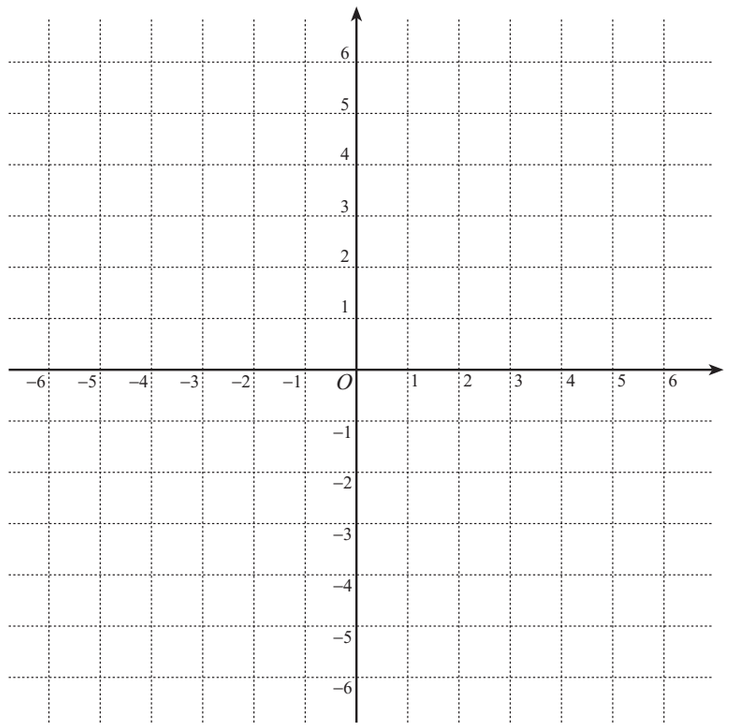

$y = \dfrac{1}{x+1} - 2$

4 a)

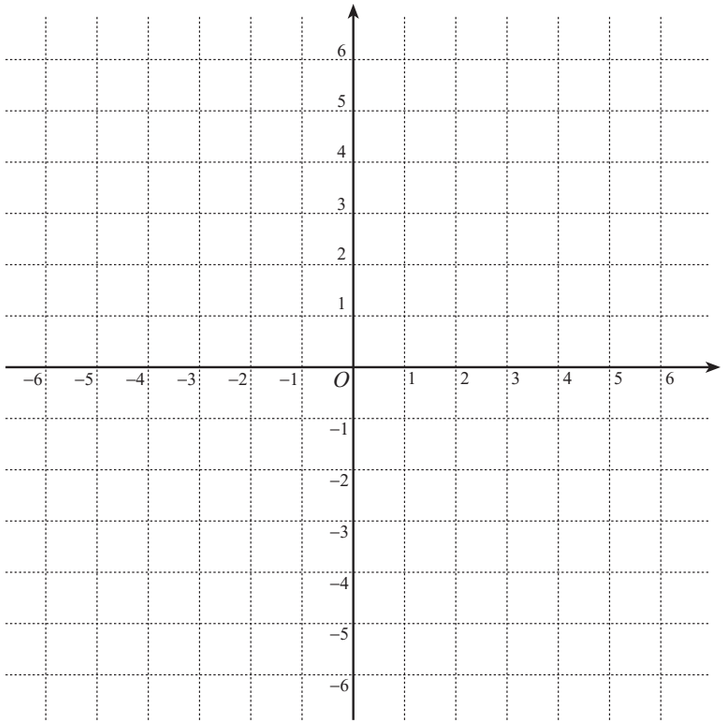

$\dfrac{2x}{x+1} = \boxed{} + \dfrac{\boxed{}}{x+1}$ と表せることを用い，関数 $y = \dfrac{2x}{x+1}$ のグラフと直線 $y = -x + 2$ を描け.

b) $y = \dfrac{2x}{x+1}$ のグラフと直線 $y = -x + 2$ の交点を求めよ.

c) 上のグラフを利用して，不等式 $\dfrac{2x}{x+1} > -x + 2$ を解け.

5 $f(x) = \dfrac{2x-1}{x+1}$ のとする.

a) $f(x)$ の導関数を商の微分公式を用いて計算せよ.

b) $y = f(x)$ のグラフの $x = 2$ における接線の方程式を求めよ.

c)

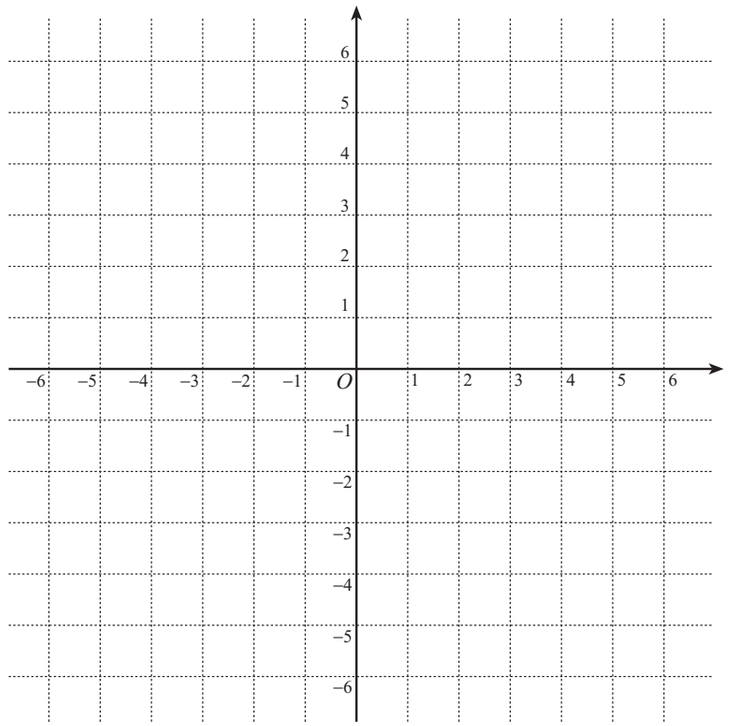

$y = f(x)$ のグラフと，その $x = 2$ における接線を描け.

担当：鍬田 政人 (kuwata@tamacc.chuo-u.ac.jp)